Kolding Kommune
– en del af Trekantomraadet

PÆDAGOGISK CENTER

5.

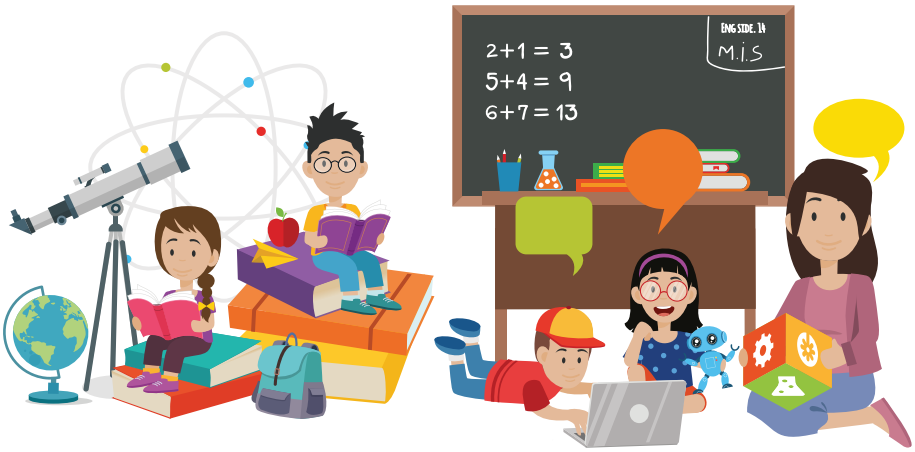

Navn: _____

Klasse: _____

Lærer: _____

Claus Slothuus Lund Mail: clalu@kolding.dk
Tine Majgaard Mortensen Mail: tinmo@kolding.dk

1) Taldiktat

2) Tallinje

Tegn en tallinje, hvor du placerer følgende tal: 4^2, 3, 5 og -13

3) Regnestrategi

403 - 15 = _____ 6 x 43 = _____

Hvordan vil du regne facit ud?

Claus Slothuus Lund Mail: clalu@kolding.dk
Tine Majgaard Mortensen Mail: tinmo@kolding.dk

4) Facit er 627

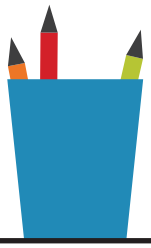

Facit skal være 627 - lav et nemt regnestykke, et svært og et smart.

Forklar din lærer, hvorfor det er nemt, svært eller smart.

Claus Slothuus Lund Mail: clalu@kolding.dk
Tine Majgaard Mortensen Mail: tinmo@kolding.dk

5)

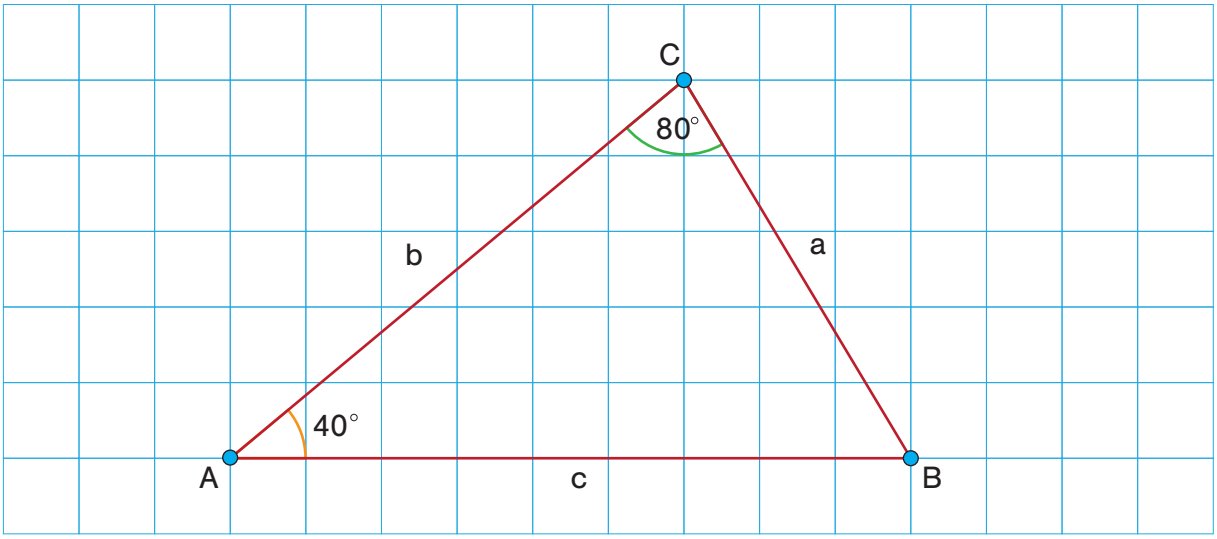

Geometri

Hvor mange grader er den sidste vinkel i denne trekant?

Kan du tegne en ret vinkel?
Kan du tegne to firkanter med omkredsen 10?

Claus Slothuus Lund Mail: clalu@kolding.dk
Tine Majgaard Mortensen Mail: tinmo@kolding.dk

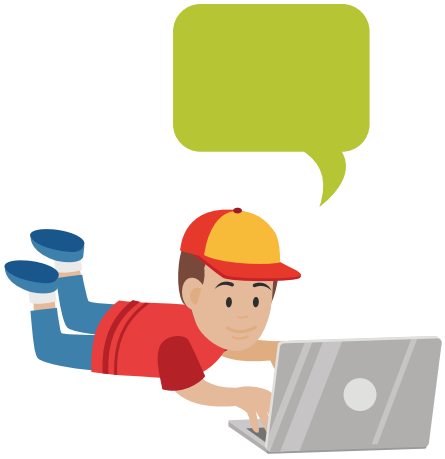

6) Regnehistorie

Kan du fortælle en regnehistorie med km. og timer?

Claus Slothuus Lund Mail: clalu@kolding.dk
Tine Majgaard Mortensen Mail: tinmo@kolding.dk

7)

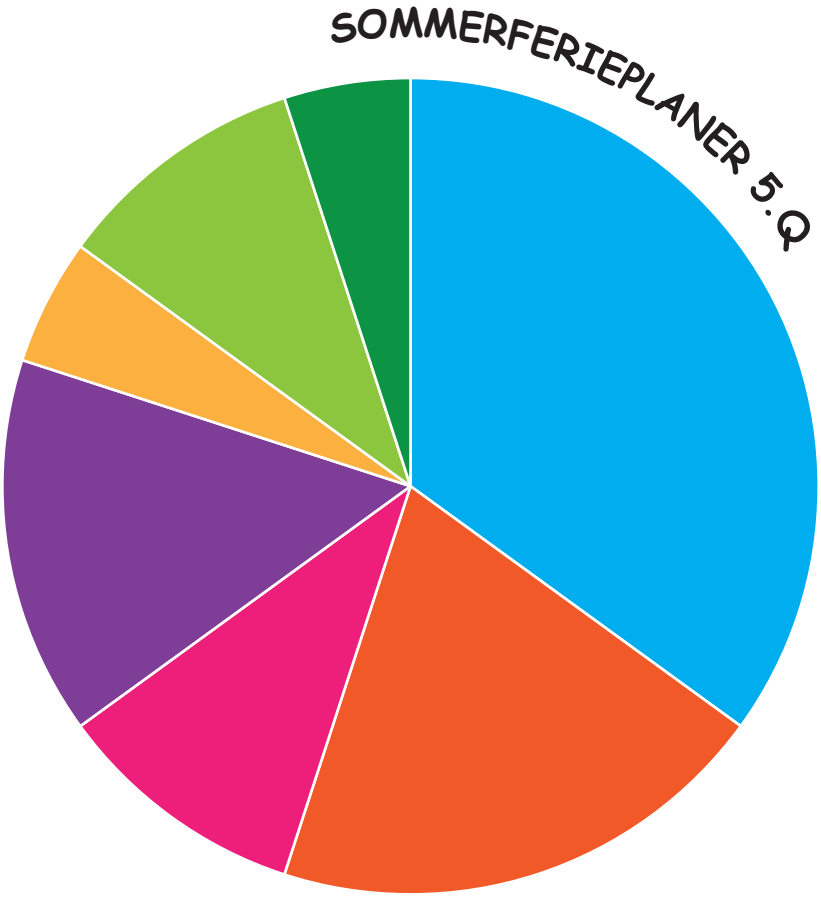

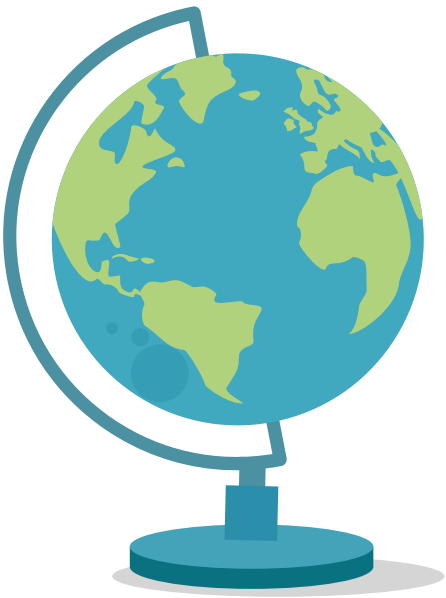

Statistik

Hvad fortæller diagrammet?

- Danmark 7
- Tyskland 4
- Italien 2
- Frankrig 3
- Kroatien 1
- Norge 2
- England 1

Claus Slothuus Lund Mail: clalu@kolding.dk
Tine Majgaard Mortensen Mail: tinmo@kolding.dk

8) Sandsynlighed

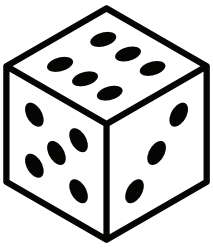

Hvad er chancen for at slå et lige tal med en terning?

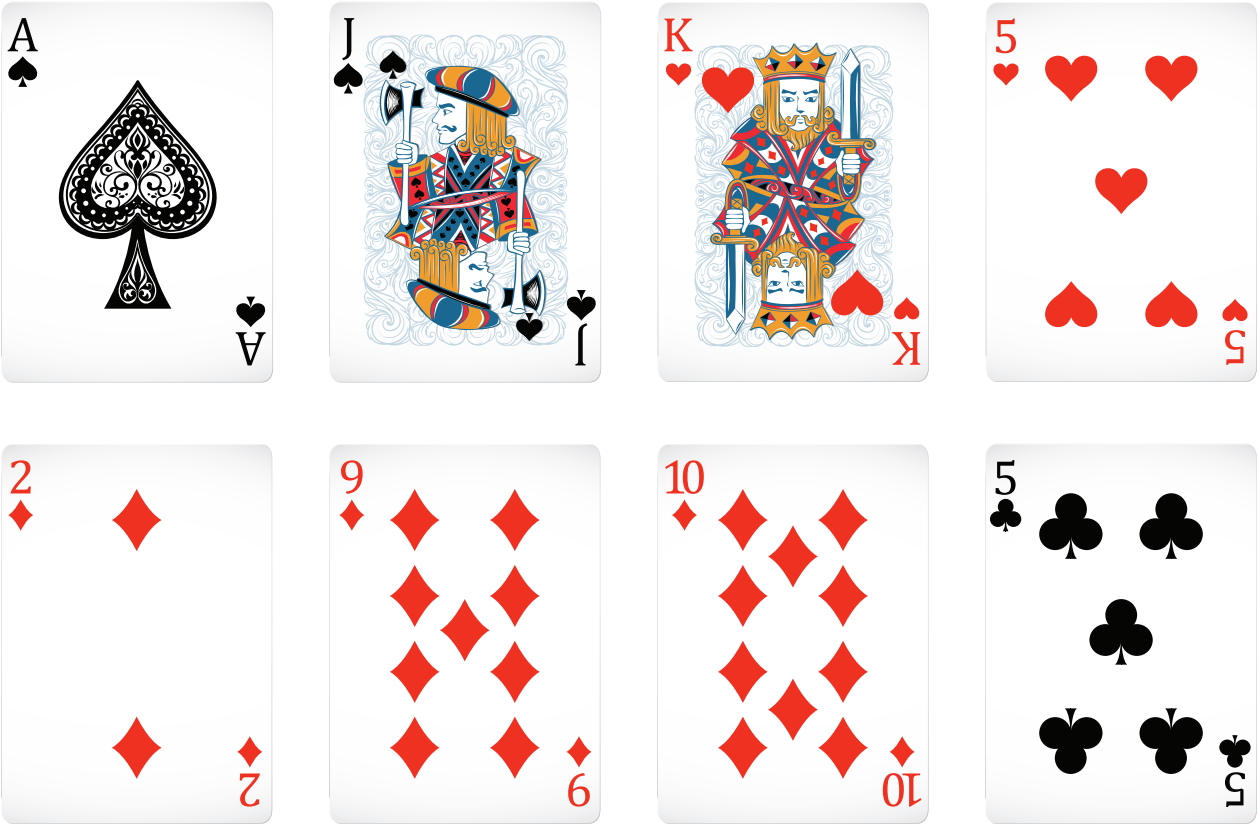

Hvor stor er sandsynligheden for at trække en ruder?

Hvad er sandsynligheden for ikke at trække et billedkort?

Claus Slothuus Lund Mail: clalu@kolding.dk
Tine Majgaard Mortensen Mail: tinmo@kolding.dk