Kolding Kommune
– en del af Trekantomraadet

PÆDAGOGISK CENTER

3.

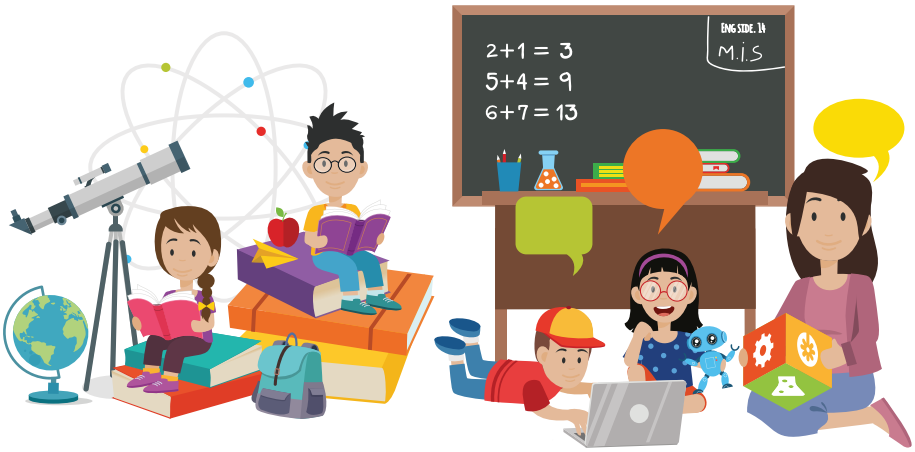

Navn: _____

Klasse: _____

Lærer: _____

Claus Slothuus Lund Mail: clalu@kolding.dk
Tine Majgaard Mortensen Mail: tinmo@kolding.dk

1) Taldiktat

Skriv de tal du hører

2)

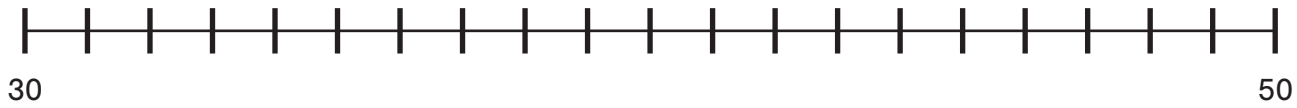

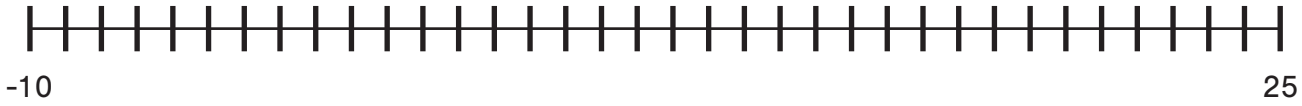

Tallinje

Placer tallene på linjerne

Claus Slothuus Lund Mail: clalu@kolding.dk
Tine Majgaard Mortensen Mail: tinmo@kolding.dk

3) Regnestrategi

56 + 35 = _____ Hvordan vil du regne facit ud?

4)

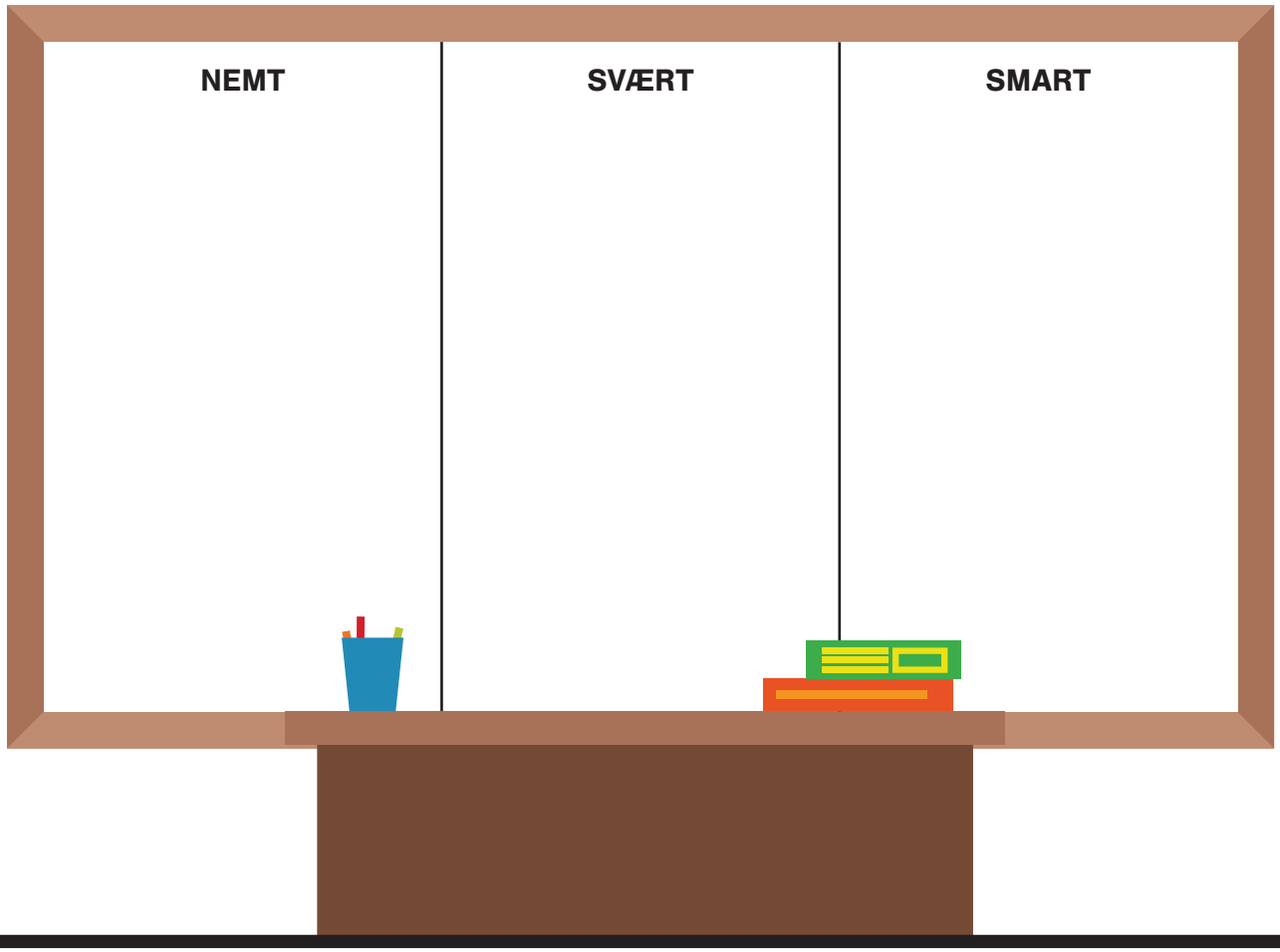

Facit er 42

Facit skal være 42: Lav et nemt, et svært og et smart regnestykke.
Forklar din lærer hvorfor, det er nemt, svært eller smart.

Claus Slothuus Lund Mail: clalu@kolding.dk
Tine Majgaard Mortensen Mail: tinmo@kolding.dk

5) Geometri

Hvor mange figurer kan du tegne, der har et areal på 12 cm^2?

Claus Slothuus Lund Mail: clalu@kolding.dk
Tine Majgaard Mortensen Mail: tinmo@kolding.dk

6)

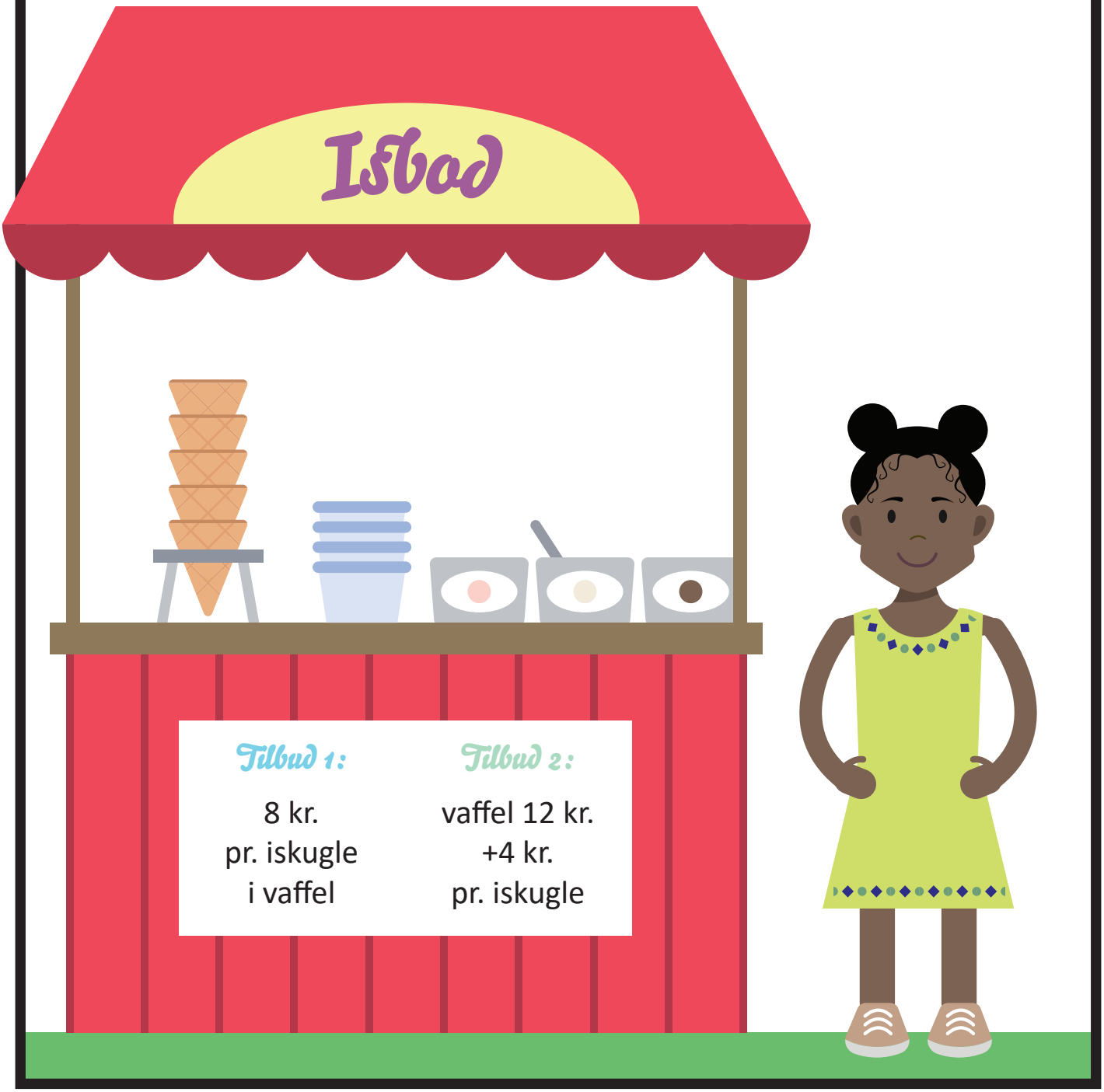

Regnehistorie

Kan du fortælle en regnehistorie om Jasmin, der køber en stor isvaffel?

Claus Slothuus Lund Mail: clalu@kolding.dk
Tine Majgaard Mortensen Mail: tinmo@kolding.dk

7)

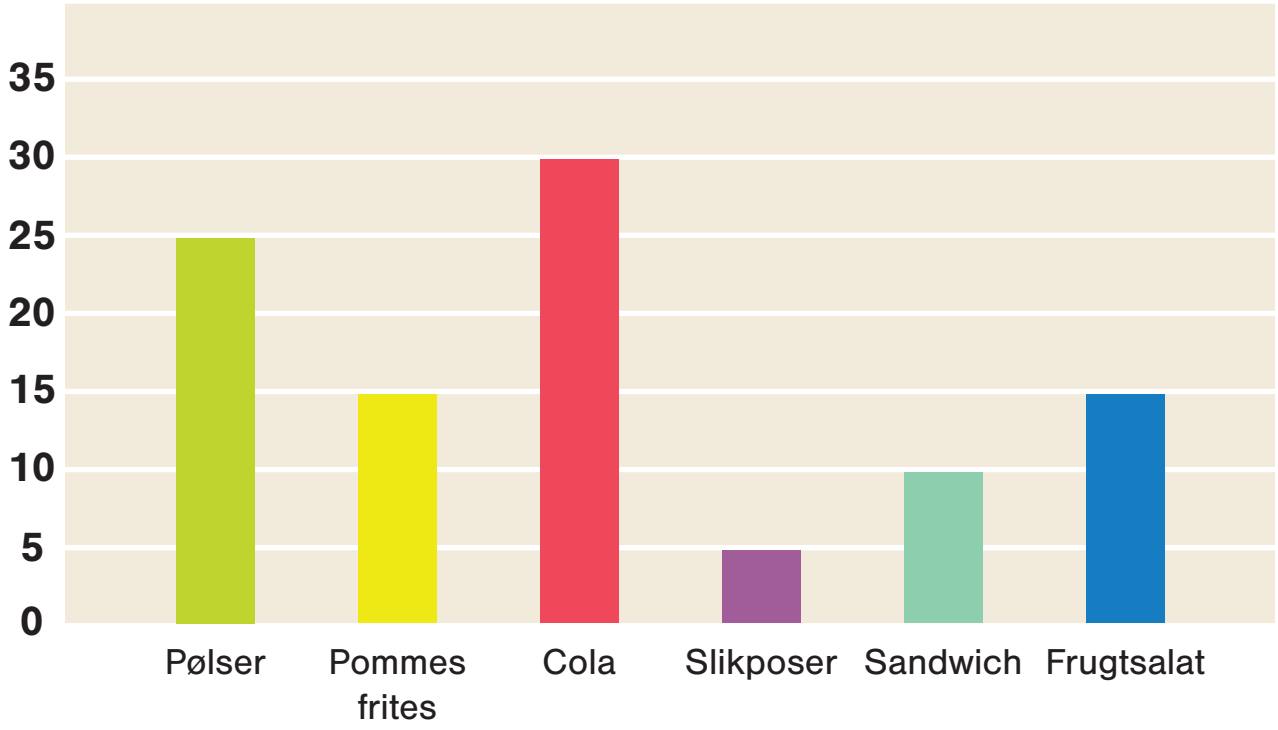

Statistik

Anden årgang har holdt skolefest og har solgt forskellige varer i deres bod.
Hvad fortæller diagrammet?

8)

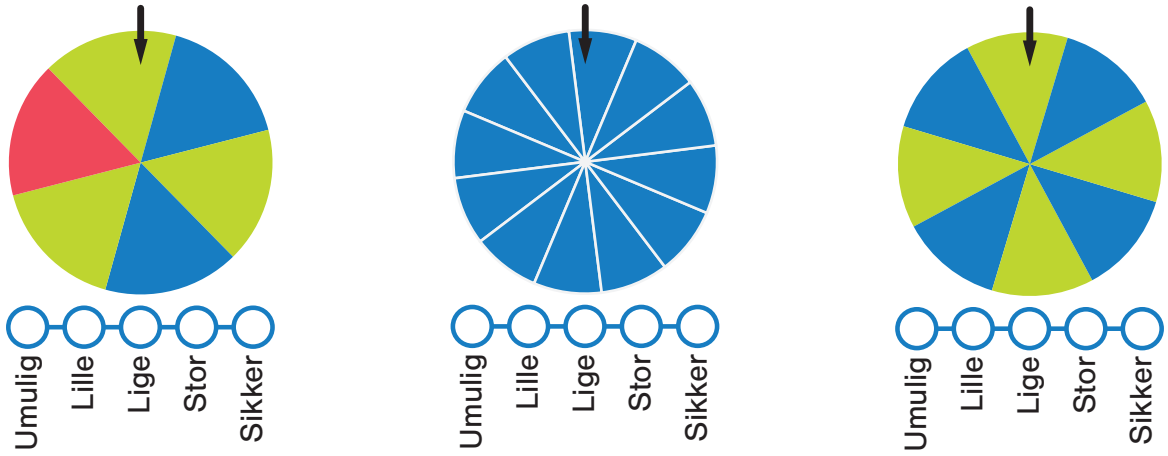

Sandsynlighed

Undersøg og vurder chancen for at lande på de blå felter i hvert lykkehjul.

Claus Slothuus Lund Mail: clalu@kolding.dk
Tine Majgaard Mortensen Mail: tinmo@kolding.dk