Kolding Kommune
– en del af Trekantomraadet

PÆDAGOGISK CENTER

2.

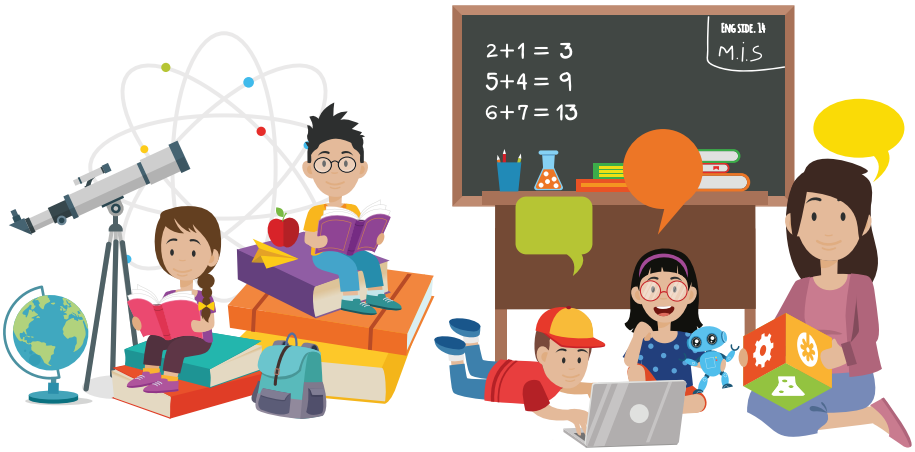

Navn: _____

Klasse: _____

Lærer: _____

Claus Slothuus Lund Mail: clalu@kolding.dk
Tine Majgaard Mortensen Mail: tinmo@kolding.dk

1) Taldiktat

Skriv de tal du hører

2)

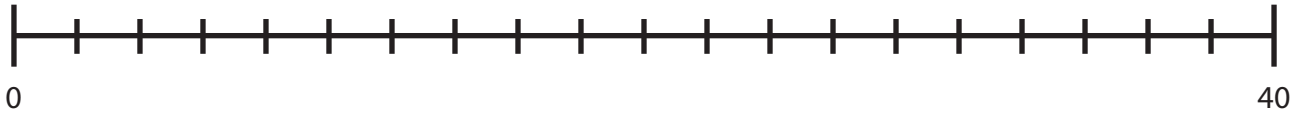

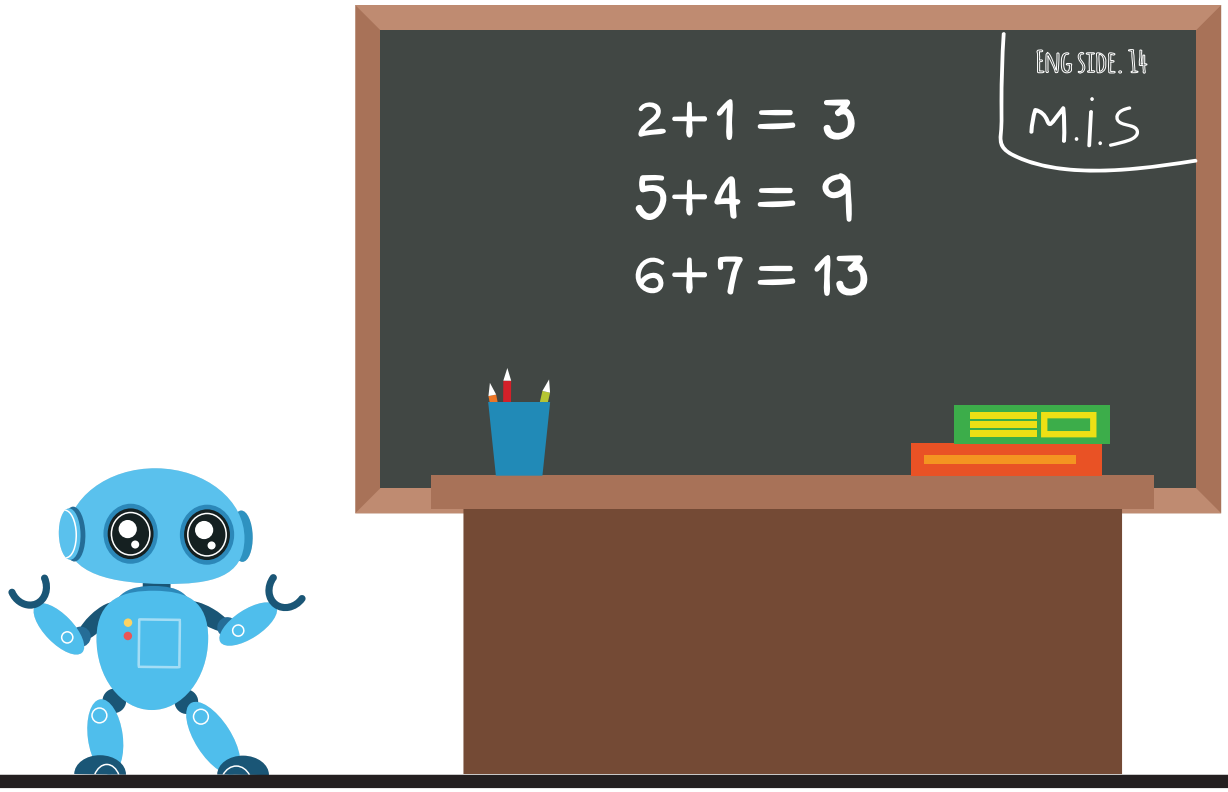

Tallinje

Placer følgende tal på linjen: 4, 10, 18, 29

Claus Slothuus Lund Mail: clalu@kolding.dk
Tine Majgaard Mortensen Mail: tinmo@kolding.dk

3) Facit er 24

Lav så mange regnestykker som muligt - både plus og minus og evt. også gange - der giver 24

Claus Slothuus Lund Mail: clalu@kolding.dk
Tine Majgaard Mortensen Mail: tinmo@kolding.dk

4)

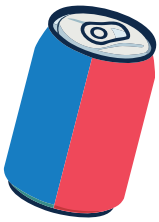

Geometri

Kan du tegne 4 forskellige geometriske figurer (eller mønstre)? Ved du, hvad der er særligt ved de forskellige figurer, og hvad de hedder?

Claus Slothuus Lund Mail: clalu@kolding.dk
Tine Majgaard Mortensen Mail: tinmo@kolding.dk

5) Regnehistorie

Ida køber en sodavand til 10 kr. Hun betaler med 50 kr. Hvor meget får hun tilbage?

_____

6)

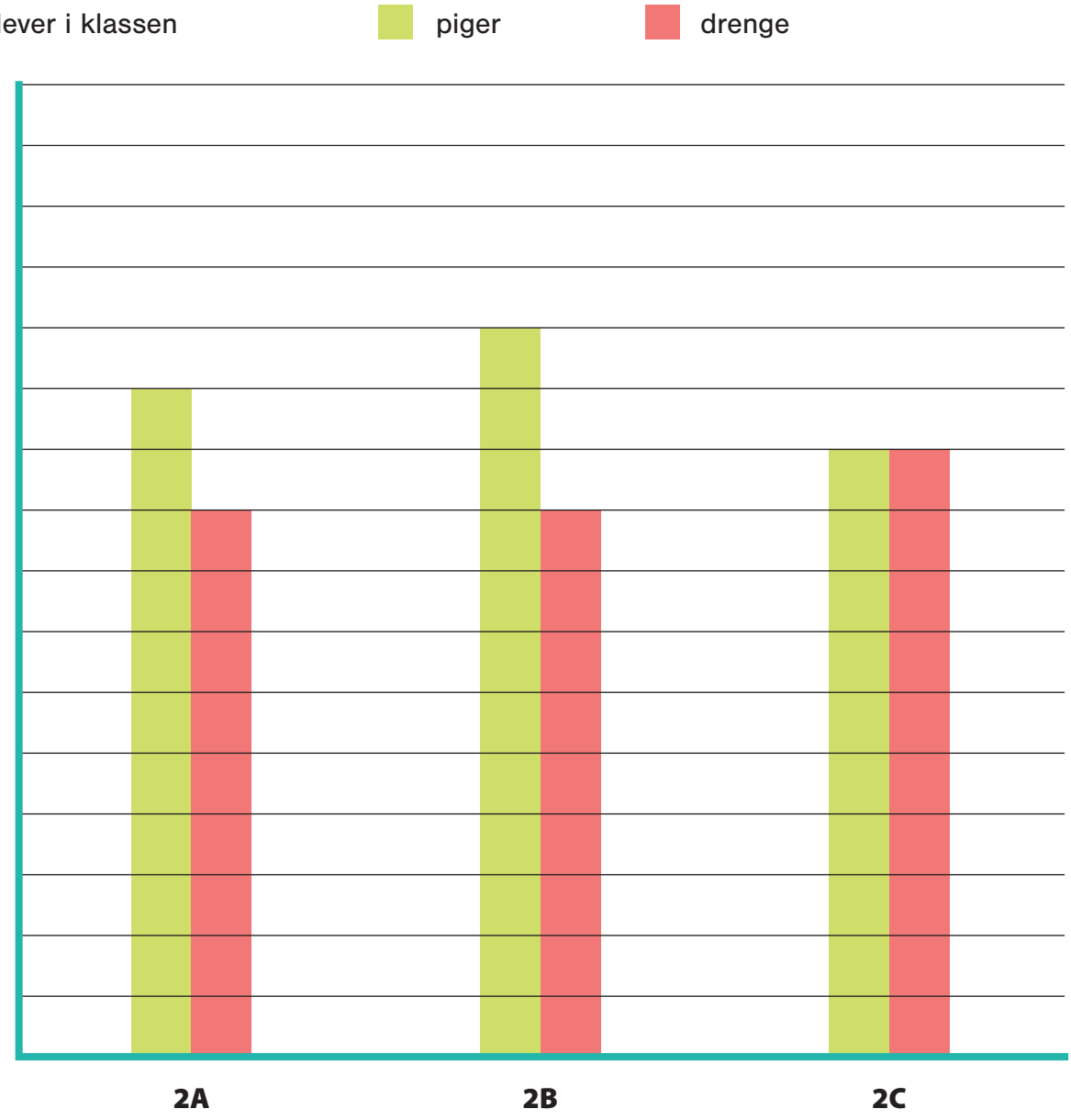

Statistik

Antal elever i klassen

Claus Slothuus Lund Mail: clalu@kolding.dk
Tine Majgaard Mortensen Mail: tinmo@kolding.dk

7)

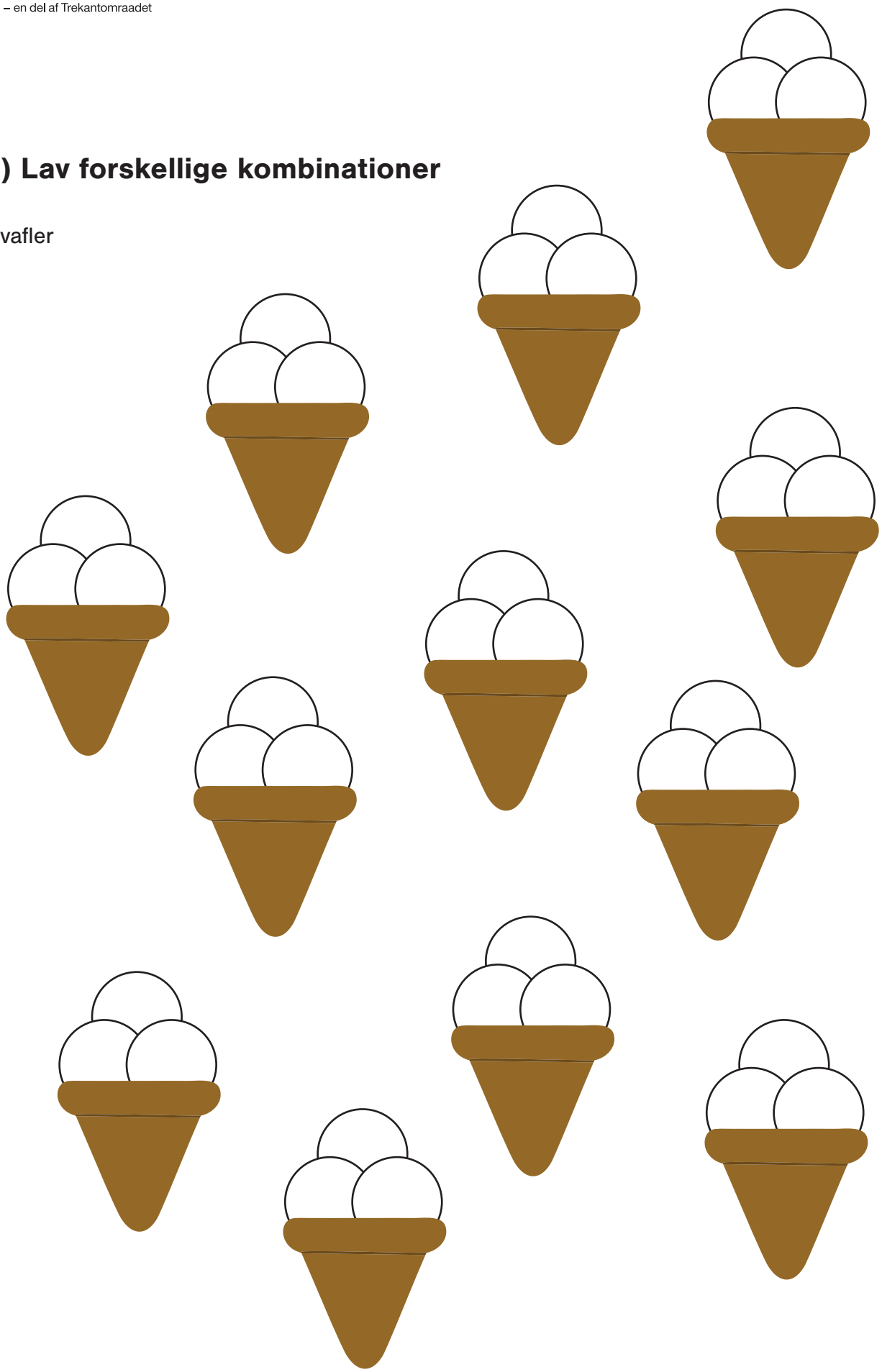

Lav forskellige kombinationer

Isvafler

Claus Slothuus Lund Mail: clalu@kolding.dk
Tine Majgaard Mortensen Mail: tinmo@kolding.dk